Entrance Examination – Class-IV

Subject : ENGLISH

Time : 30 Minutes] *[Max. Marks : 30*

Name of the Candidate : _____ **Roll No.** _____

Name & Signature of Invigilator : _____

Instruction : All questions are compulsory.

1. Write opposite words of the following : 2

(a) Rich : ..... (b) Up : .....

(c) Strong : ..... (d) Right : .....

2. Fill in the blanks using is/am/are : 2

(a) She ..... my sister.

(b) You ..... a good boy.

(c) I .....seven-year-old.

(d) They ..... reading a newspaper.

3. Write plural forms of the following : 2

(a) Box : ..... (b) Friend : .....

(c) Class : ..... (d) Photo : .....

4. Fill in the blanks using suitable pronouns : 2

(a) Pooja is a good girl. ..... (He/She) is my best friend.

(b) I have a pen. ..... (It/He) is very expensive.

(c) Boys are playing. ..... (They/Their) are shouting with joy.

(d) Brush ..... (your/yourself) teeth daily.

5. Match the animals/birds with their young ones : 3

(a) Dog	Kitten
(b) Cow	Puppy
(c) Cat	Calf
(d) Lion	Lamb
(e) Deer	Cub
(f) Goat	Fawn

6. Put full stop(.) or sign of interrogation(?) : 3

(a) Give me your book.....

(b) Where is your pencil.....

(c) Keep quiet.....

7. Rearrange the following words into meaningful sentences : 3

(a) good/is/student/a/Rahul

.....

(b) playing/are/they

.....

(c) picked up/he/something

.....

8.

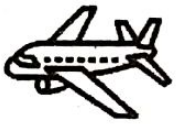

Complete the following composition by using the words given in the box : 3

transport, fastest, pilot, people, aeroplane

This is an ..... . It is a means of ..... . A ..... flies it. It carries ..... from one place to another. It is the ..... means of transport.

9. Read the passage given and answer the following questions : 5

Isaac Newton was a great scientist. He had a dog which he called Diamond. Newton loved Diamond very much. One day Newton was out of his study room. Diamond was left behind. When Newton returned, he saw that Diamond has overturned a lighted candle on some important papers. Diamond finished Newton's hard labour of many years in just one stroke.

A. Tick √ the correct answer :

1. Isaac Newton was a ..... .

   (a) doctor (b) teacher (c) scientist

2. The name of Newton's dog was ..... .

   (a) Tom (b) Sandy (c) Diamond

3. Who destroyed Newton's papers ? .....

   (a) Tom (b) Diamond (c) Sandy

B. Find the opposite of the given words from the above passage :

(a) Soft : ..... (b) Hated : .....

10. Write **10** sentences on any ***one*** 'My Best Friend' or 'My Favourite Teacher'. 5

.....

.....

.....

.....

.....

.....

.....

.....

.....

.....

.....

.....

.....

.....

.....

.....

.....

.....

.....

.....

.....

प्रवेश परीक्षा कक्षा – IV

विषय : हिन्दी

समय : 30 मिनट] *[पूर्णाङ्क : 30*

परीक्षार्थी का नाम : _____ रोल नं० _____

निरीक्षक का नाम व हस्ताक्षर _____

निर्देश : सभी प्रश्न अनिवार्य हैं।

1. नीचे लिखे वर्णों से एक-एक सार्थक शब्द बनाएँ : 2

र ल स : .....

ग स ज : .....

फ र स : .....

म झ स : .....

2. 'वृक्ष' शब्द में ऋ की मात्रा है। ऐसे ही ऋ (ृ) की मात्रा वाले दो शब्द लिखिए। 2

.....

.....

3. नीचे लिखे शब्दों के दो-दो समानार्थी शब्द लिखें : 2

सूरज : .....

आकाश : .....

4. पढ़ें, समझें और उचित शब्द से रिक्त स्थान भरें : 3

(क) सूर्य पूरब से निकलकर ..... में छिप जाता है।

(ख) पंक्ति में आगे सविता थी तथा ..... गीता।

(ग) रात में चन्द्रमा चमकता है तथा ..... में सूरज।

5. उचित स्थान पर विराम चिह्न लगाएँ : 2

(क) तुम्हारे दर्शन से क्या फायदा.....

(ख) इंद्र को घमंड ने घेर लिया.....

6. निम्नलिखित शब्दों के अर्थ लिखें : 4

दया : .....

वृक्ष : .....

नवेली : .....

मेघ : .....

7. नीचे लिखे शब्दों के दो-दो तुक मिलाते शब्द लिखें : 2

जल : .....

तन : .....

8. ईमानदार शब्द ईमान + दार से बना है। ऐसे ही कुछ और शब्द बनाएँ : 2

..... + दार = ...

समझ + ... = ...

9. सही शब्द पर गोला लगाएँ : 2

चूँहा चूहा चुहा

तिरंगा तिंरगा तीरंगा

10. लिंग बदलें : 2

राजा : .....

शेर : .....

11. नीचे दिए गए शब्दों के अंतिम वर्ण से नया शब्द बनाएँ : 2

बादल : .....लड़की.....

पटक : .....

आज : .....

12. निम्नलिखित गद्यांश को पढ़कर पूछे गए प्रश्नों के उत्तर लिखें : 2

जल और जीवन का आपस में गहरा संबंध है। बड़े-बड़े नगर नदियों के किनारे ही बसे हुए हैं। आजकल मनुष्य नदियों और झीलों में तैरकर अपना मनोरंजन करता है। तैराकी एक अच्छा व्यायाम भी है।

(क) जल और जीवन का आपस में कैसा संबंध है ?

.....

.....

(ख) बड़े-बड़े नगर कहाँ बसे हुए हैं ?

.....

.....

13.

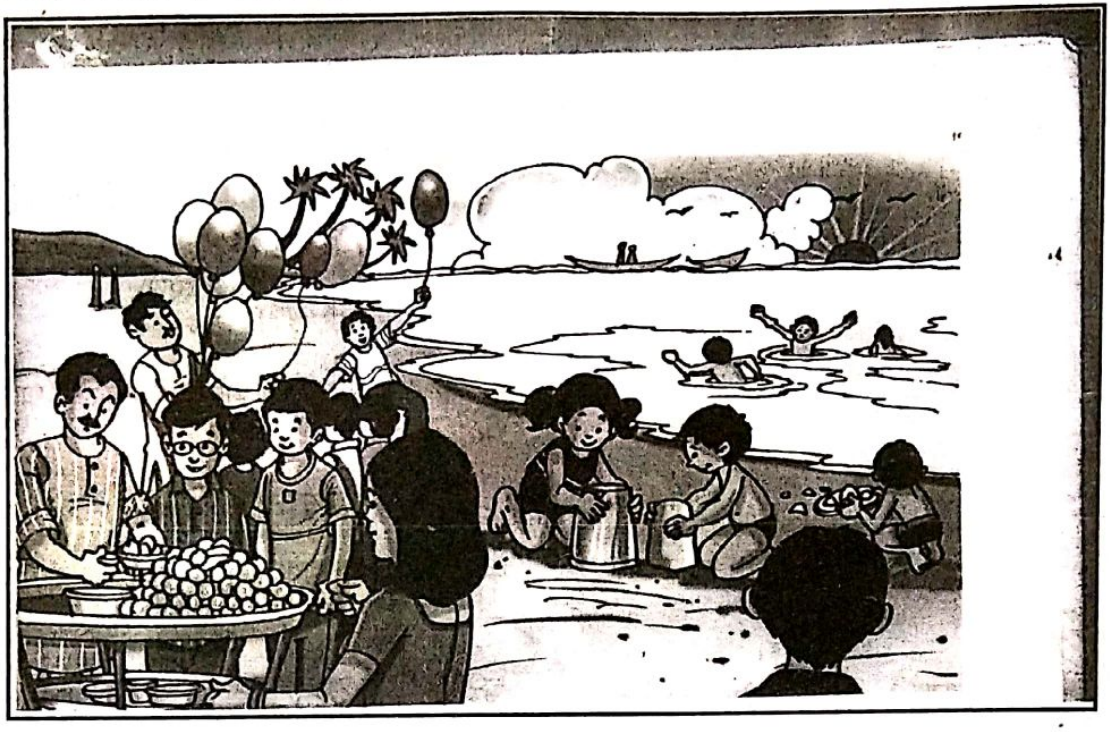

नीचे दिए गए चित्र को देखकर उसके बारे में **छः** वाक्य लिखें : 3

.....

.....

.....

.....

.....

.....

.....

.....

.....

.....

.....

.....

Entrance Examination – Class-IV

Subject : MATHEMATICS

Time : 30 Minutes] *[Max. Marks : 30*

Name of the Candidate : _____ **Roll No.** _____

Name & Signature of Invigilator : _____

Instruction : All questions are compulsory. *Do rough work on last page.*

निर्देश : सभी प्रश्न अनिवार्य हैं। अंतिम पृष्ठ पर रफ कार्य करें।

1. Fill in the blanks : $\frac{1}{2} \times 10 = 5$

खाली स्थान भरें :

(a) 1 Kilogram = 4 × ..... grams

1 कि०ग्रा० = 4 × ..... ग्रा०

(b) 1 Litre = 400 ml + ... ml + 100 ml

1 लीटर = 400 मि०ली० + ... मि०ली० + 100 मि०ली०

(c) 1 Kilometre = 200 meter + 500 meter + ... meter

1 कि०मी० = 200 मी० + 500 मी० + ... मी०

(d) Rs. 2 = 8 × ..... Paise

2 रु० = 8 × ..... पैसे

(e) 48 = ... dozens

48 = ... दर्जन

(f) 90 minutes = ... hour(s) ..... minutes.

90 मिनट = ... घण्टा/घण्टे ..... मिनट

(g) ..... – 12 = 69

(h) ..... × 7 = 861

(i) A fortnight = ... days

एक पखवाड़ा = ... दिन

(j) Write in digits : Eight thousand six = ...

अंकों में लिखें : आठ हजार छह = ...

2. Answer the following questions carefully : $1 \times 5 = 5$

निम्न प्रश्नों के ध्यानपूर्वक उत्तर दीजिए :

(i) Write the smallest 4 digits number by using 8, 1, 7, 0 digits.

8, 1, 7, 0 अंकों का प्रयोग करके चार अंकों की सबसे छोटी संख्या लिखें।

(ii)

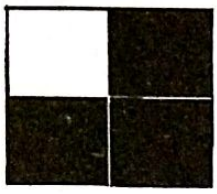

Write shaded part in fraction of the given figure.

नीचे दी गई आकृति में छायांकित भाग को भिन्न के रूप में लिखें।

.....

(iii) Write the place value of the underlined digit in the number 4<u>5</u>90.

संख्या 4<u>5</u>90 में से रेखांकित अंक का स्थानीय मान बताएँ।

(iv) Find the difference of smallest 4 digit number and biggest 2 digit number.

चार अंकों की सबसे छोटी संख्या व 2 अंकों की सबसे बड़ी संख्या का अन्तर ज्ञात करें।

(v) How many 25 paise coins will be present in Rs. 10 ?

10 रुपये के नोट में 25-25 पैसे के कितने सिक्के मिलेंगे ?

3. Vinay has Rs. 205 and Ajay has Rs. 83. If Vinay gives his money to Ajay, then tell how many rupees Ajay will have altogether ? 2

विनय के पास 205 रुपये हैं और अजय के पास 83 रुपये हैं, यदि विनय अपने रुपये अजय को दे देता है, तो बताइए अजय के पास कुल कितने रुपये हो जायेंगे ?

4. There are 78 seats in a train compartment. If there are 115 passengers in the compartment, then tell how many passengers will not get seats ? 2

ट्रेन के एक डिब्बे में 78 सीटें हैं। यदि उस डिब्बे में 115 यात्री हों, तो कितने यात्रियों को सीट नहीं मिलेगी ?

5. Who am I ? 2

I am 5 less than a century.

मैं कौन हूँ ?

मैं शतक से 5 कम हूँ।

I am/मैं हूँ .....

6. Complete the pattern : 2

शृंखला को पूरा करें :

....., 28, 48, ..., ..., ..., 128.

7. Monu puts Rs. 12 daily in his piggy bank. How many rupees will he save in January month ? 2

मोनू अपने गुल्लक में प्रतिदिन 12 रुपये डालता हो, तो बताओ जनवरी माह में उसके पास कितने रुपये एकत्रित हो जायेंगे ?

8. A mug contains 500 ml of water. How many mugs will be needed to fill up a bucket of 10 litres ? 2

एक मग में 500 मि०ली० पानी आता है। 10 लीटर की बाल्टी भरने के लिए इस तरह के कितने मगों की आवश्यकता पड़ेगी ?

9. Put the symbol >, <, = in the boxes : 2

खाली बॉक्स में >, <, = का चिह्न लगाएँ :

(i) 296 ☐ 285 + 10

(ii) 900 ☐ 900 + 9

(iii) 300 – 8 ☐ 299

(iv) 218 – 18 ☐ 188 + 12

10. Write all odd numbers between 156 and 168. 2

156 से 168 के बीच की सभी विषम संख्याएँ लिखें।

11. Fill in correct numbers to complete the chain : 2

शृंखला पूरी करें :

$$27 \xrightarrow{\div 3} \bigcirc \xrightarrow{+30} \bigcirc \xrightarrow{-4} \bigcirc \xrightarrow{\div 5} \bigcirc$$

12. Fill in the box $\square$ with the correct digit : 2

खाली बॉक्स $\square$ में सही अंक भरें :

$$\begin{array}{r} 4\ 6\ 2\ 0 \\ +\ 2\ \square\ \square\ 8 \\ \hline \square\ 9\ 0\ \square \\ \hline \end{array}$$

Entrance Examination – Class-IV

Subject : G.K. & MENTAL ABILITY

Time : 30 Minutes] *[Max. Marks : 10*

Name of the Candidate : _____ **Roll No.** _____

Name & Signature of Invigilator : _____

Instruction : All questions are compulsory.

निर्देश : सभी प्रश्न अनिवार्य हैं।

1. Answer the following : 1

National Flower : .....

National Sports : .....

निम्नलिखित का उत्तर दीजिए :

राष्ट्रीय फूल : .....

राष्ट्रीय खेल : .....

2. What are the means of communication ? 1

(a) Letter (b) Telephone (c) E-mail (d) All of these

संचार के साधन कौन-से हैं ?

(क) पत्र (ख) टेलीफोन (ग) ई-मेल (घ) ये सभी

3. Who is present Chief Minister of Haryana ? 1

(a) Ch. Devilal (b) Sh. Manohar Lal

(c) Sh. Bhajan Lal (d) Sh. Bansi Lal

हरियाणा के वर्तमान मुख्यमंत्री कौन हैं ?

(क) चौ० देवीलाल (ख) श्री मनोहर लाल

(ग) श्री भजनलाल (घ) श्री बंसीलाल

4. Which State does our Prime Minister Sh. Narendra Modi belong to ? 1

(a) Rajasthan (b) Haryana

(c) Gujarat (d) Maharashtra

हमारे वर्तमान प्रधानमंत्री श्री नरेन्द्र मोदी का संबंध किस राज्य से है ?

(क) राजस्थान (ख) हरियाणा

(ग) गुजरात (घ) महाराष्ट्र

5. Find out the missing number in the series : $0.5 \times 2 = 1$

6, 12, 19, ..., 36

Find out the missing letters from the series :

ACB, DFE, ..., JLK, MON

शृंखला को पूरा करें :

6, 12, 19, ..., 36

शृंखला को पूरा करें :

ACB, DFE, ..., JLK, MON

6.

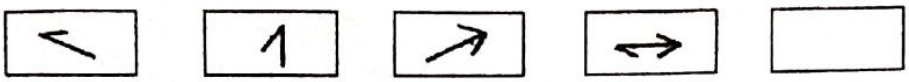

(a) What will be the next figure ? $0.5 \times 2 = 1$

(b)

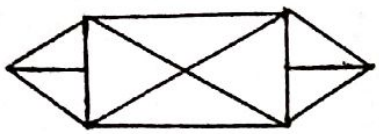

How many triangles are there in the given figure ?

.....

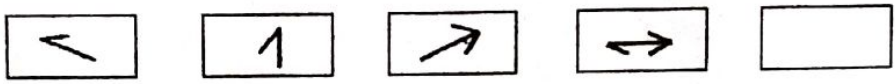

(क) अगली आकृति क्या होगी ?

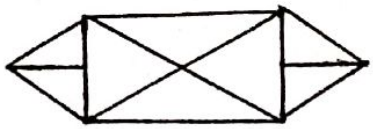

(ख) दी गई आकृति में कितने त्रिभुज हैं ?

.....

7. Match the following : 2

Herb	Peepal
Shrub	Money Plant
Tree	Tulsi
Climber	Rose

निम्नलिखित का मिलान कीजिए :

औषधि	पीपल
झाड़ी	मनी प्लांट
पेड़	तुलसी
बेल	गुलाब

8.

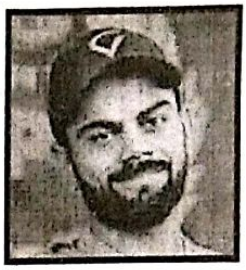

Identify the players and the sports they play. 2

खिलाड़ियों को पहचानकर उनका तथा उनके खेल का नाम लिखिए।

Name/नाम : .....

Sport/खेल : .....

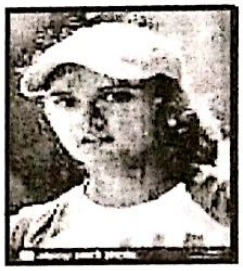

Name/नाम : .....

Sport/खेल : .....